何分たったでしょう？②

数楽の家
https://suugakunoie-fukuoka.com/

左の時こくから 右の時こくまでの時間は 何分でしょう？

①

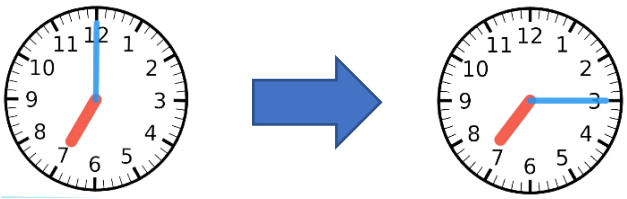

（　　）

②

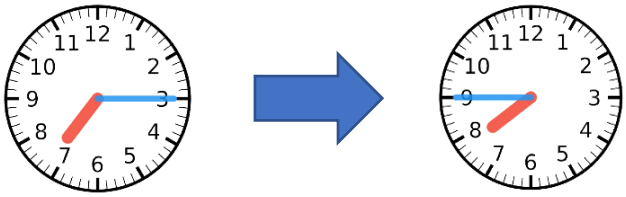

（　　）

③

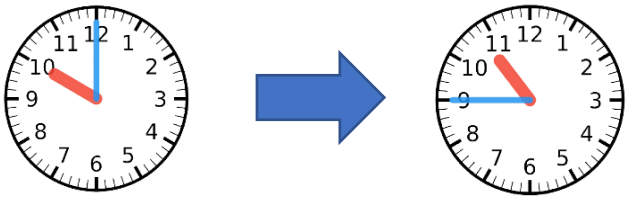

（　　）

④

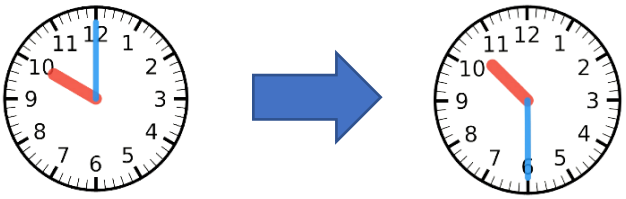

（　　）

⑤

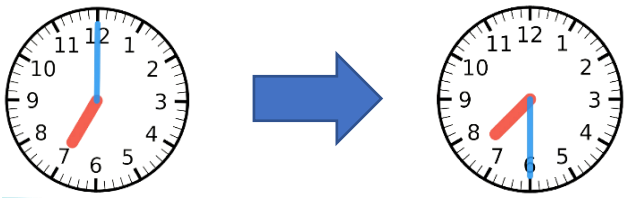

（　　）

⑥

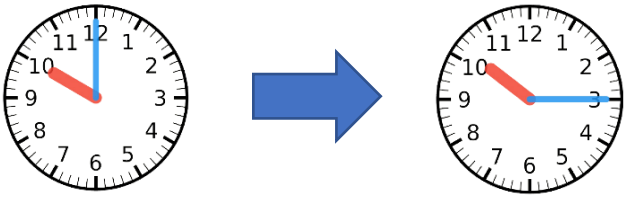

（　　）

⑦

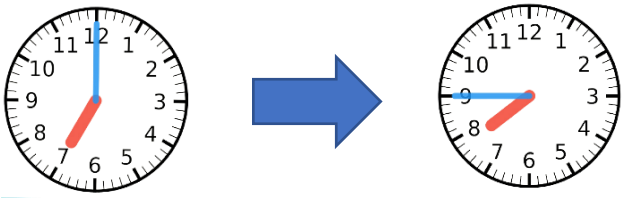

（　　）