何分たったでしょう？①（答え）

数楽の家
https://suugakunoie-fukuoka.com/

月　　日

名前

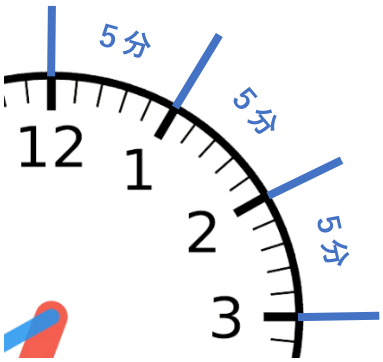

左の時こくから 右の時こくまでの
時間は 何分ですか？

①

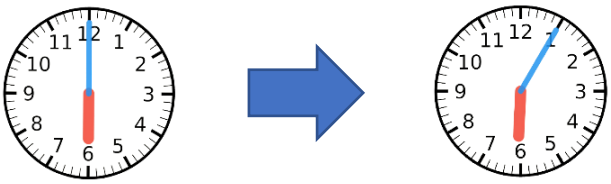

（　5分　）

②

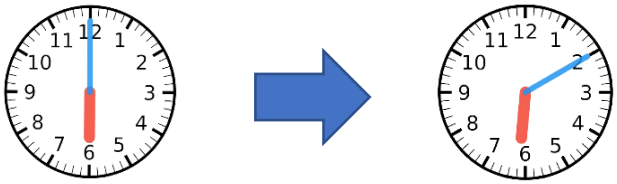

（　10分　）

③

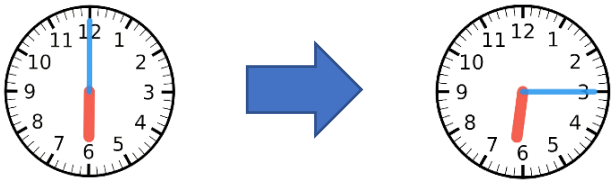

（　15分　）

④

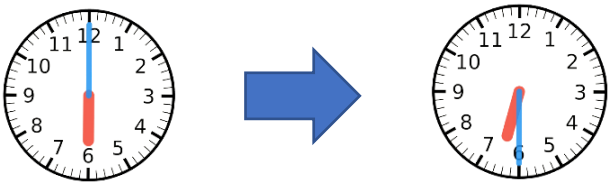

（　30分　）

⑤

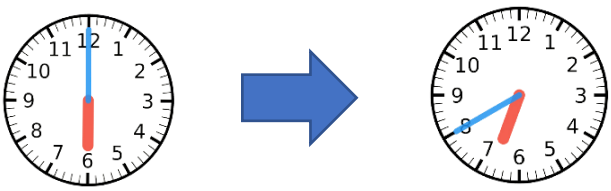

（　40分　）

⑥

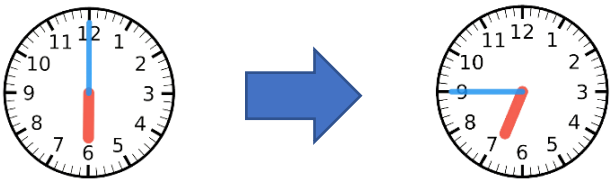

（　45分　）