何分たったでしょう？②(答え)

数楽の家
https://suugakunoie-fukuoka.com/

左の時こくから 右の時こくまでの時間は 何分でしょう？

①
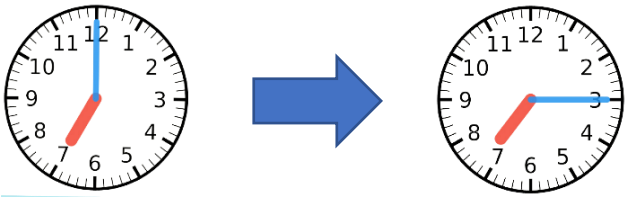
(15分)

②
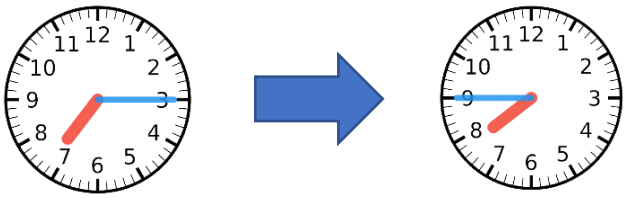
(30分)

③
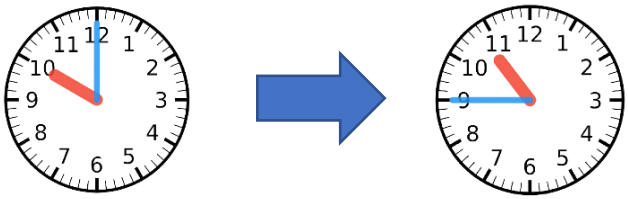
(45分)

④
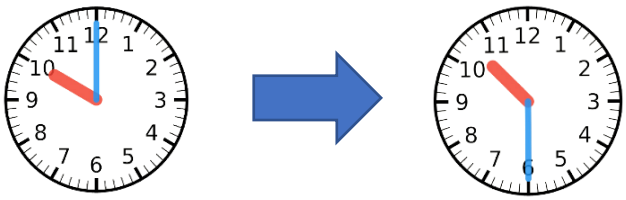
(30分)

⑤
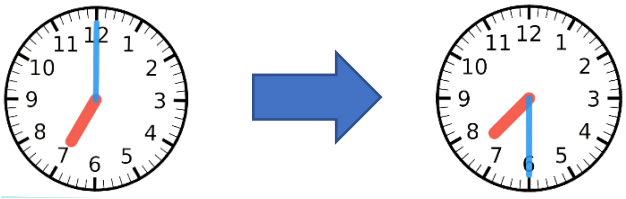
(30分)

⑥
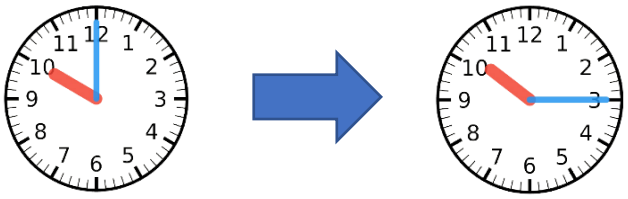
(15分)

⑦
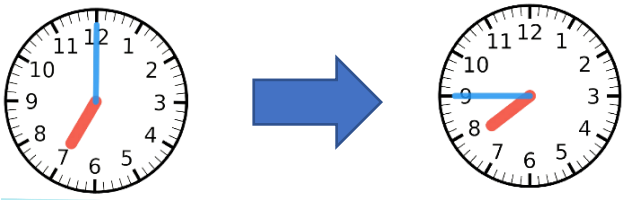
(45分)