何分たったでしょう？ 答え　No. 1

数楽の家
https://suugakunoie-fukuoka.com/

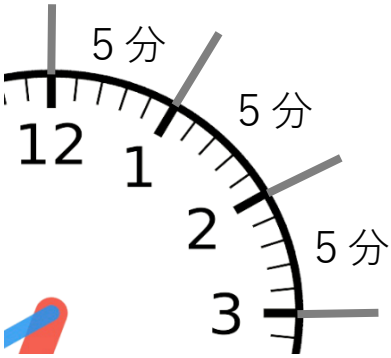

1 左の時こくから右の時こくまでの時間は何分ですか？

① 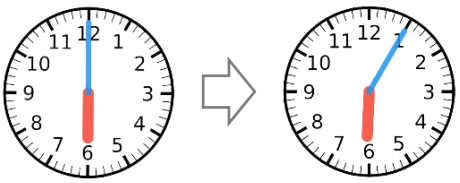

（　5 分　）

② 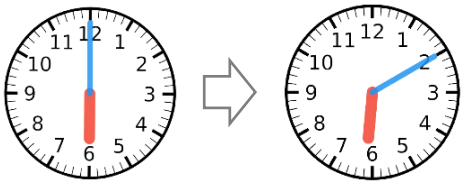

（　10分　）

③ 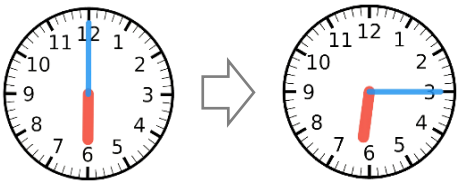

（　15分　）

④ 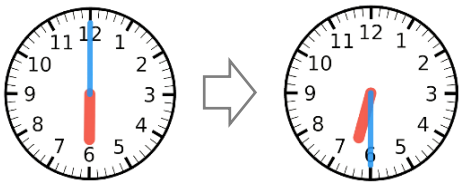

（　30分　）

⑤ 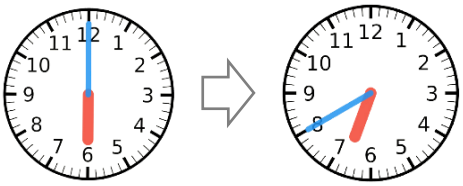

（　40分　）

⑥ 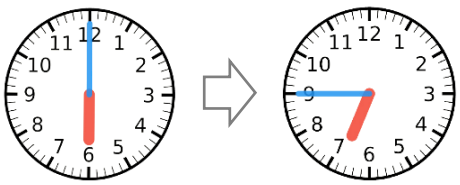

（　45分　）

⑦ 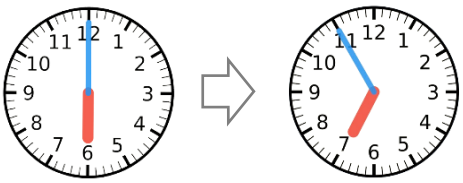

（　55分　）

⑧ 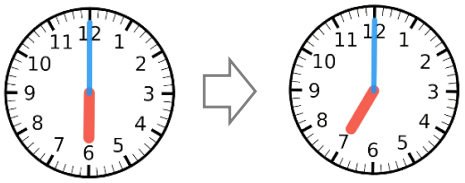

（　60分　）※または1時間